14.

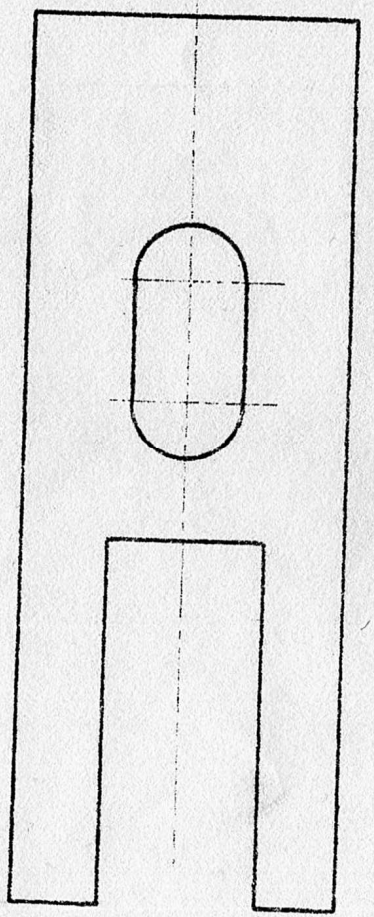

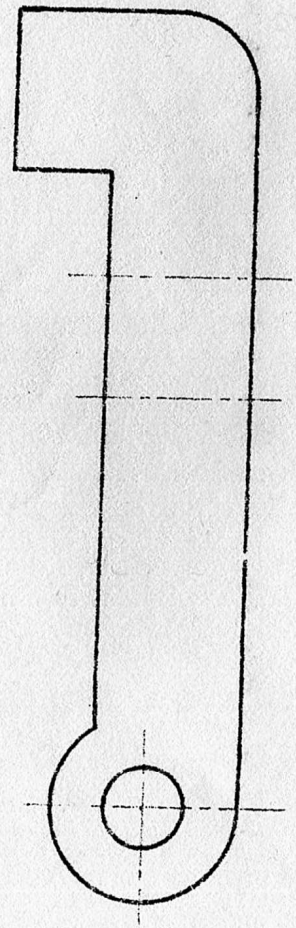

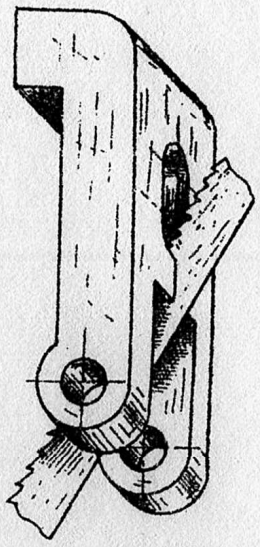

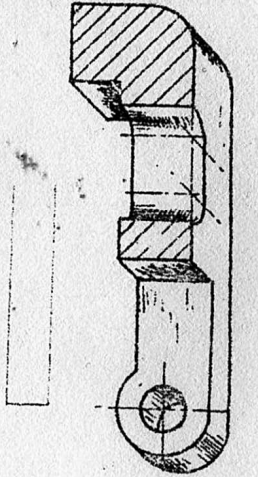

BRIDE DE SERRAGE

m : .....

Acier E36 - Échelle 1 . 2

☐ **Données :**
- la vue de face et la vue de dessus incomplètes.
- l'axe de la vue de droite d'une bride de serrage.

☐ **EXERCICE :**

1) Esquisser le rectangle capable de la vue de droite
2) Esquisser les détails sur toutes les vues.
3) Faire la mise au net, vue de face coupe A-A
4) Désigner le plan de coupe et la vue en coupe

Perspective : voir ci-dessus

15. ÉTRIER

Nom . .....

Acier Z6 CN18 - Échelle 1 : 1

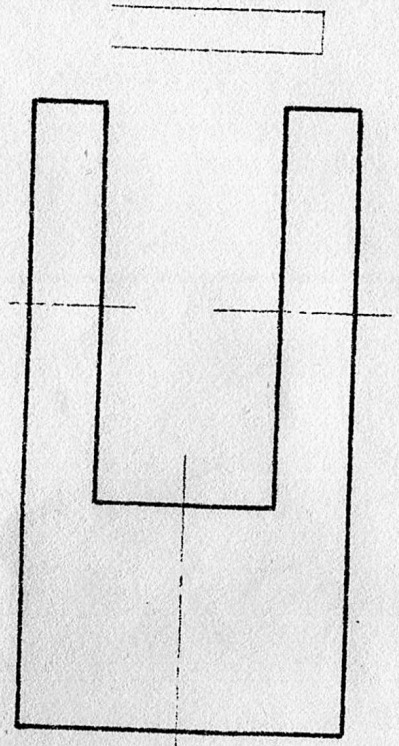

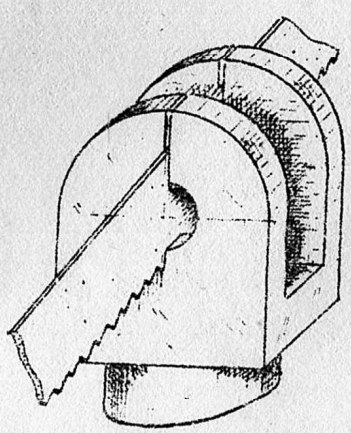

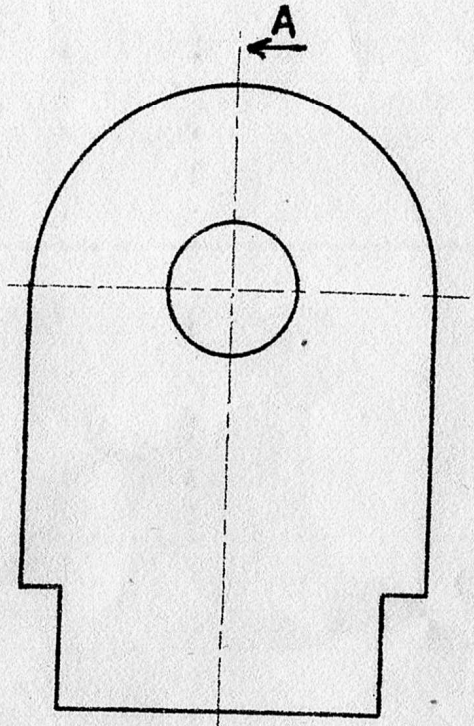

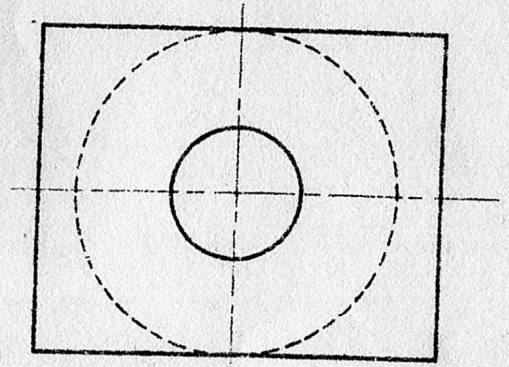

☐ **Données :**

La vue de face, la vue de droite et la vue de dessus incomplètes d'un étrier.

☐ **EXERCICE :** أكمل المساقط

- terminer les trois vues ; vue de droite, (coupe A-A).
- désigner le plan de coupe

6.

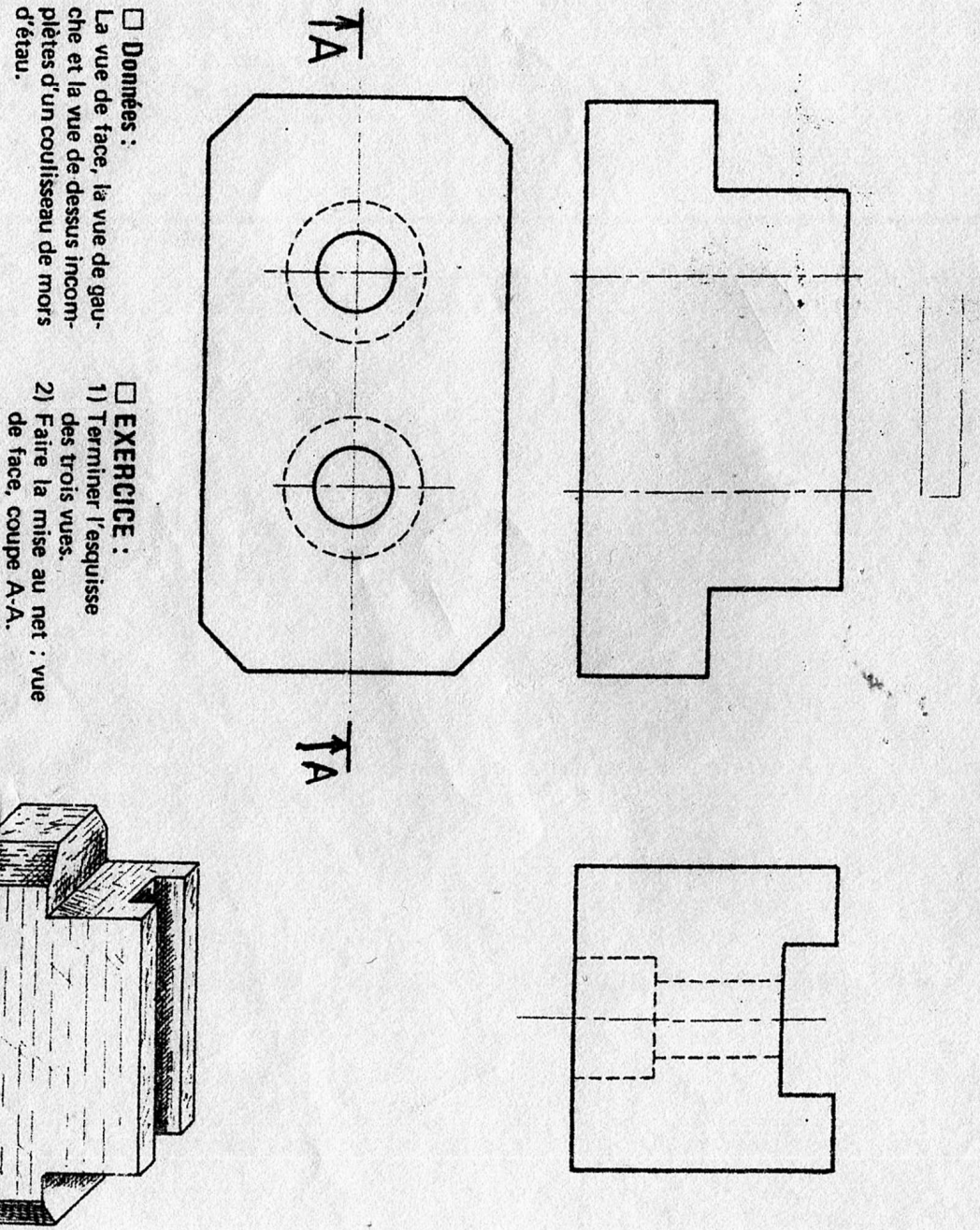

COULISSEAU DE MORS MOBILE D'ÉTAU

Nom : .....

Fonte MN35-10 - Échelle 1 : 2

☐ **Données :**
La vue de face, la vue de gauche et la vue de dessus incomplètes d'un coulisseau de mors d'étau.

☐ **EXERCICE :**
1) Terminer l'esquisse des trois vues.
2) Faire la mise au net ; vue de face, coupe A-A.

17.

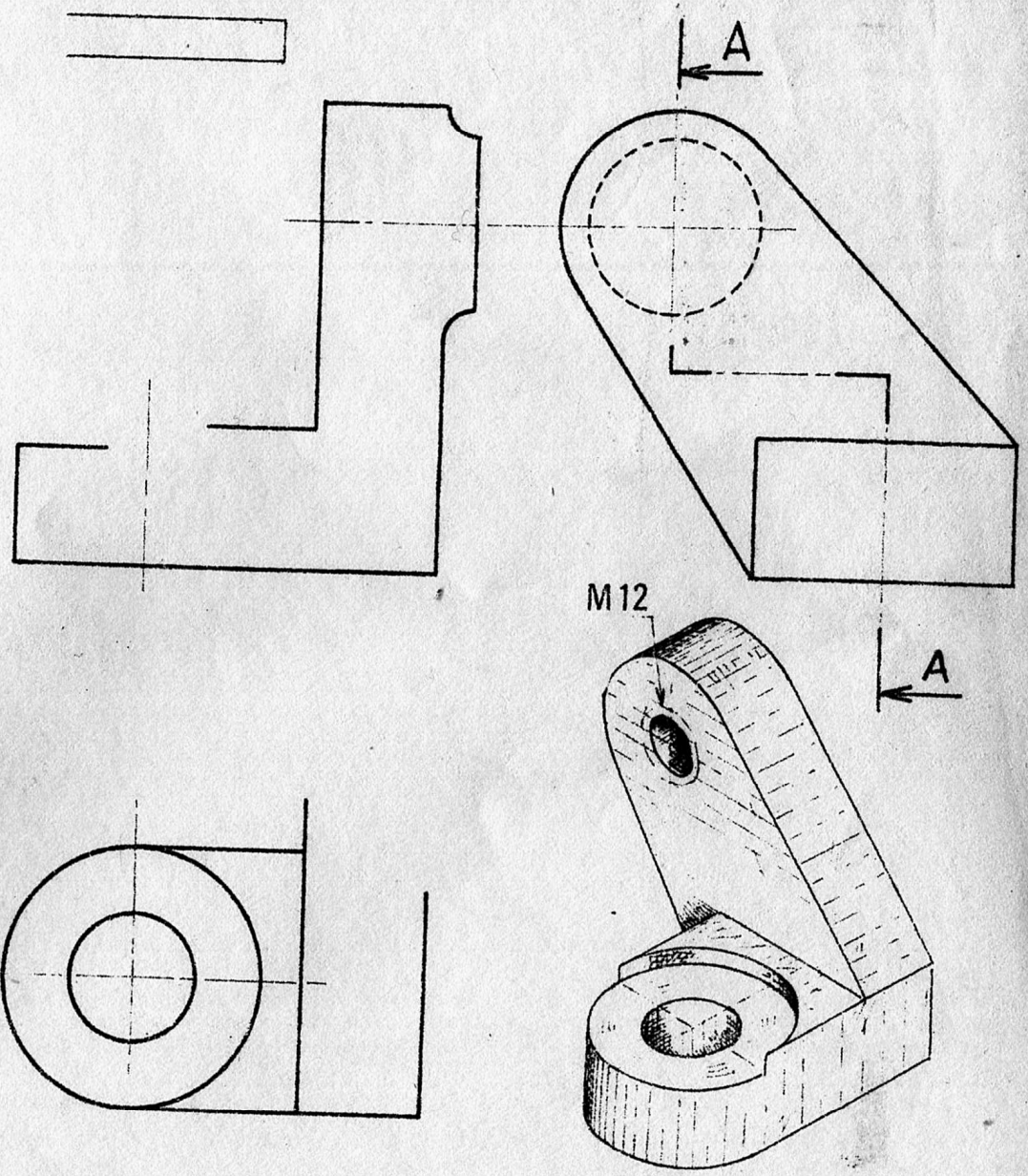

ÉQUERRE PORTE-BUTÉE RÉGLABLE

Nom : .....

Acier A47 M - Échelle 1 : 1

☐ **Données :**
La vue de face, la vue de gauche et la vue de dessus incomplètes d'une équerre porte butée réglable.

☐ **EXERCICE :**
- Terminer les trois vues :
  Vue de face, (coupe A-A).
- Désigner la vue en coupe et terminer